8

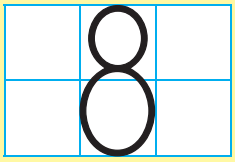

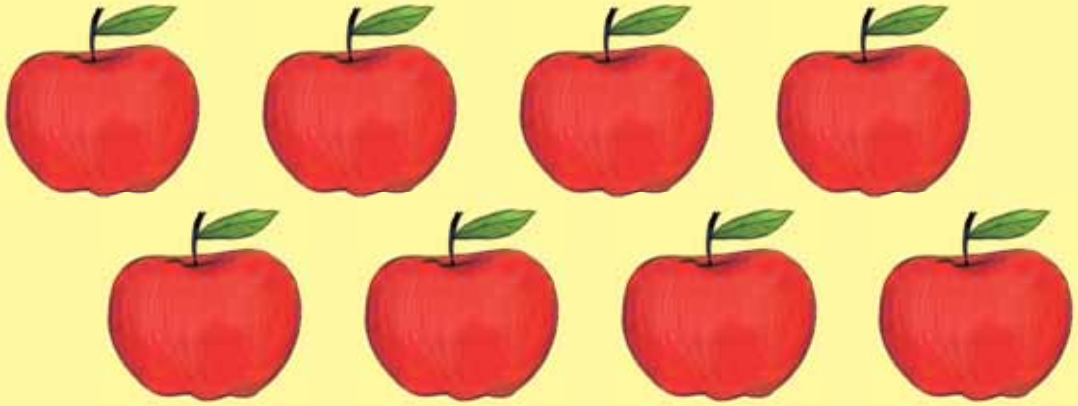

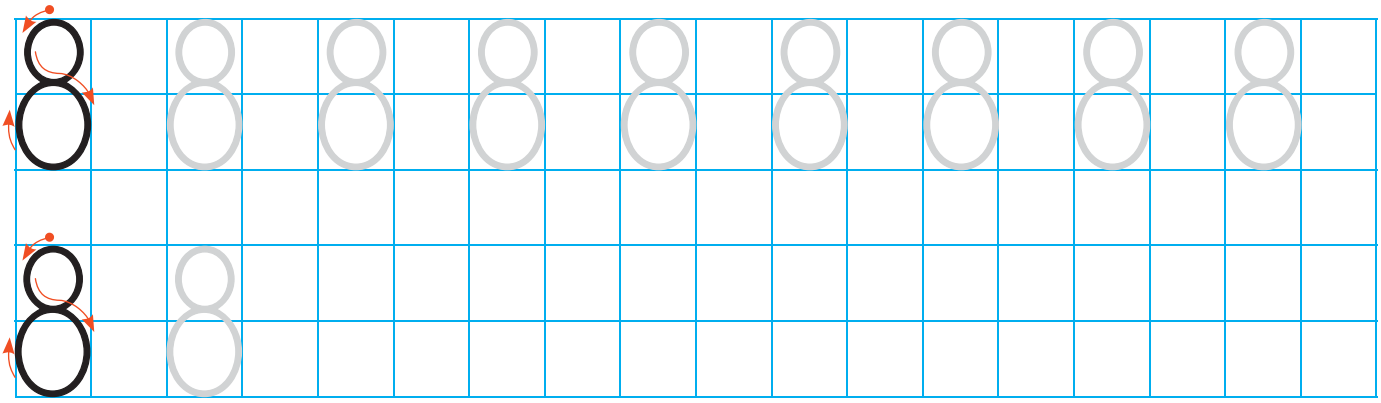

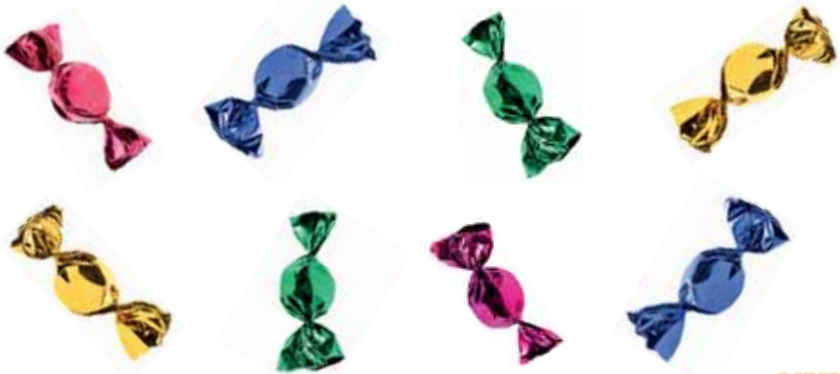

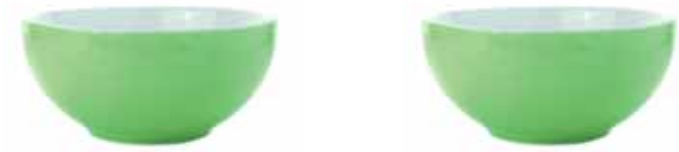

Policz, ile jest wszystkich cukierków. Połącz cukierki z miseczkami Oli i Alka tak, aby każde dziecko dostało tyle samo cukierków.

Ola Alek

	Ile ?
Ola	
Alek	
Ola i Alek	